Semana 30 de marzo al 3 de abril 2020

Fecha de entrega: Viernes 06 de abril 2020

Centro de Educación: “Paula Jaraquemada”

San Ramón

3° Año Básico

Profesora: Lidia Flores Carrasco.

Guia de aprendizaje Matemática n° 2.

Nombre: _____

Objetivo

Contar hasta el 1.000

Queridos padres, madres y apoderados: Junto con saludarlos y esperando su apoyo en esta situación sanitaria , entrego como apoyo al desarrollo de esta guía los siguientes recursos:

Video: https://www.youtube.com/watch?v=oLppqvqbpqs

Página web: https://arbolabc.com/juegos-de-numeros/rompecabeza-contando-por-100

Y cuando termines esta guía debes continuar desarrollando en tu libro de matemática de ejercicios páginas: 18-19 y 20. (Cuaderno de ejercicios)(Si dispones del libro)

I.

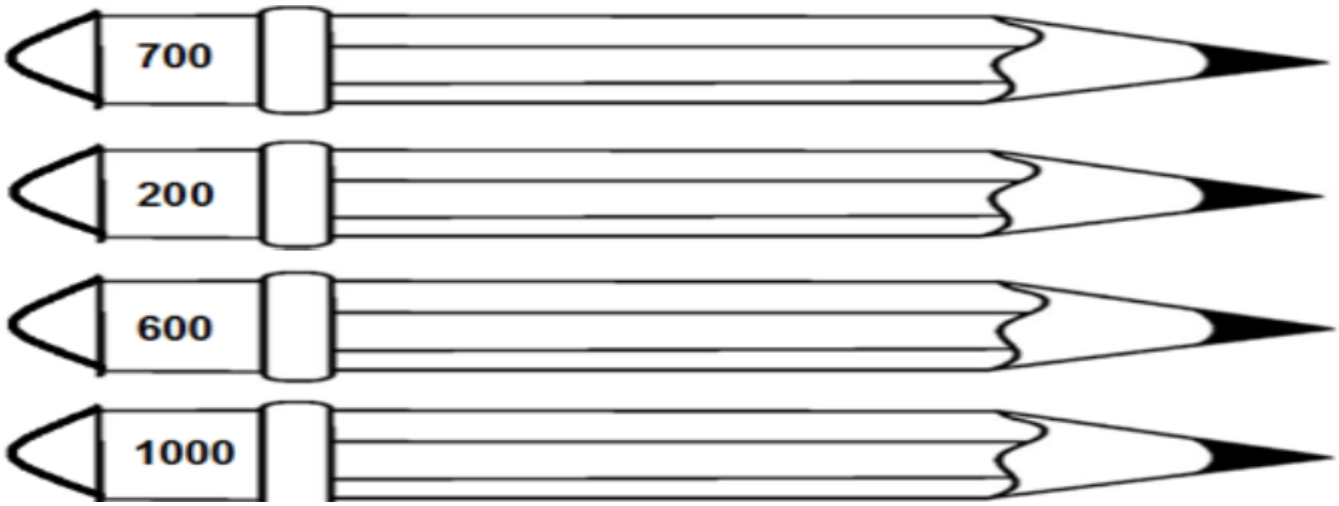

Escribe los siguientes números en palabras dentro del lápiz cuidando la escritura y letra.

II. Al árbol le faltan hojas, por lo tanto completa las hojas en blanco siguiendo la secuencia y completando el patrón de ella.

a)

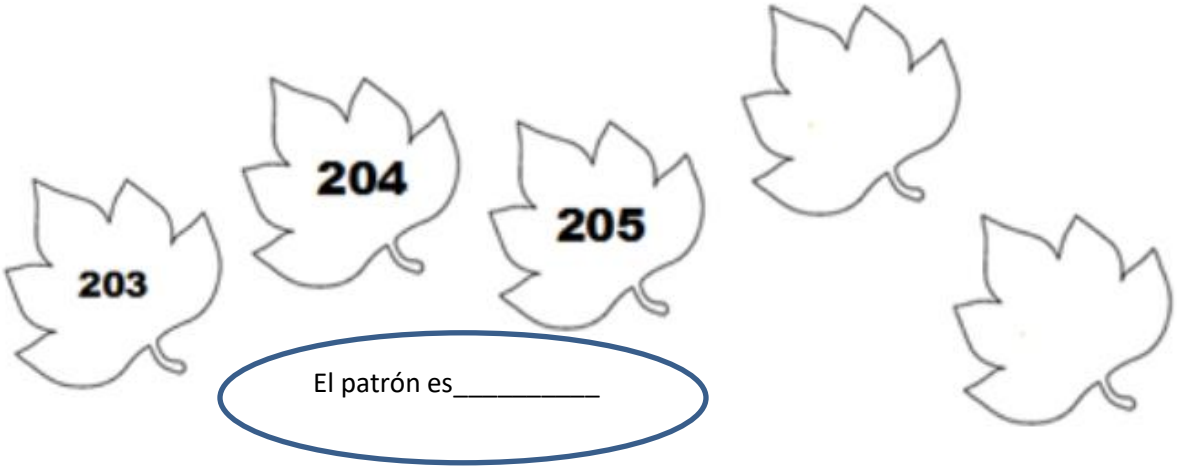

El patrón es_____

b)

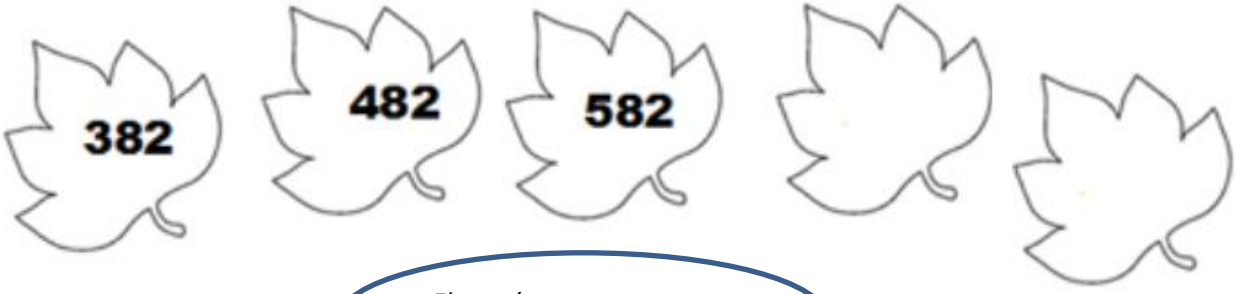

El patrón es_____

c)

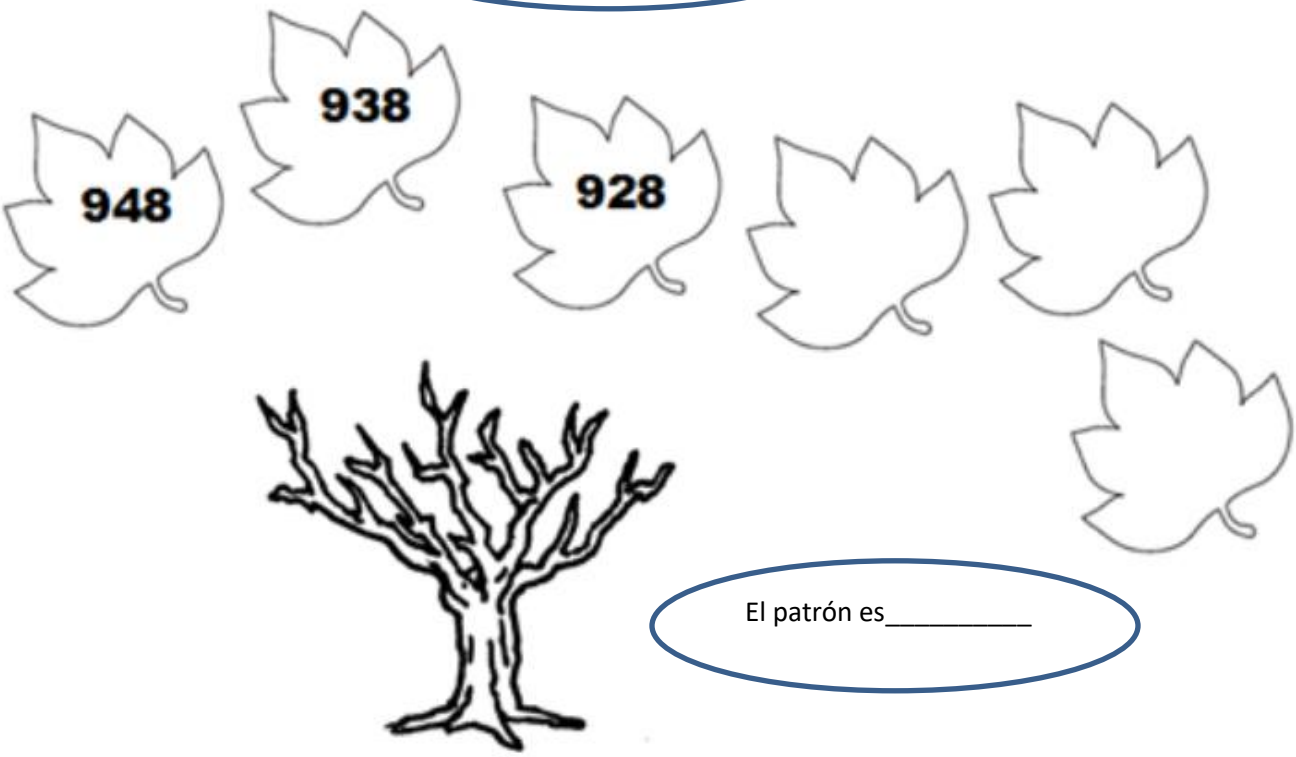

El patrón es_____

III. Escribe los números y las palabras que faltan siguiendo el modelo de la primera torta en la imagen.

Ejemplo

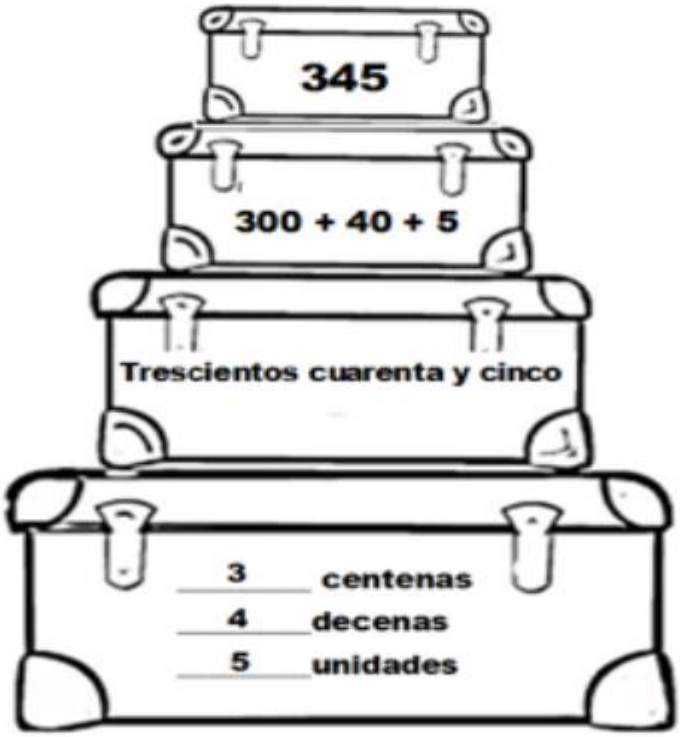

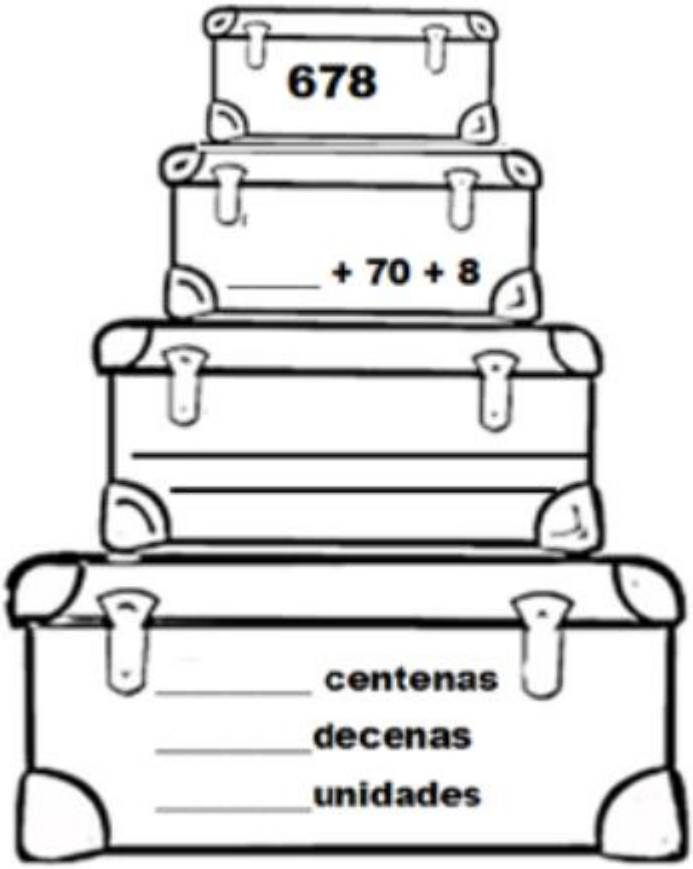

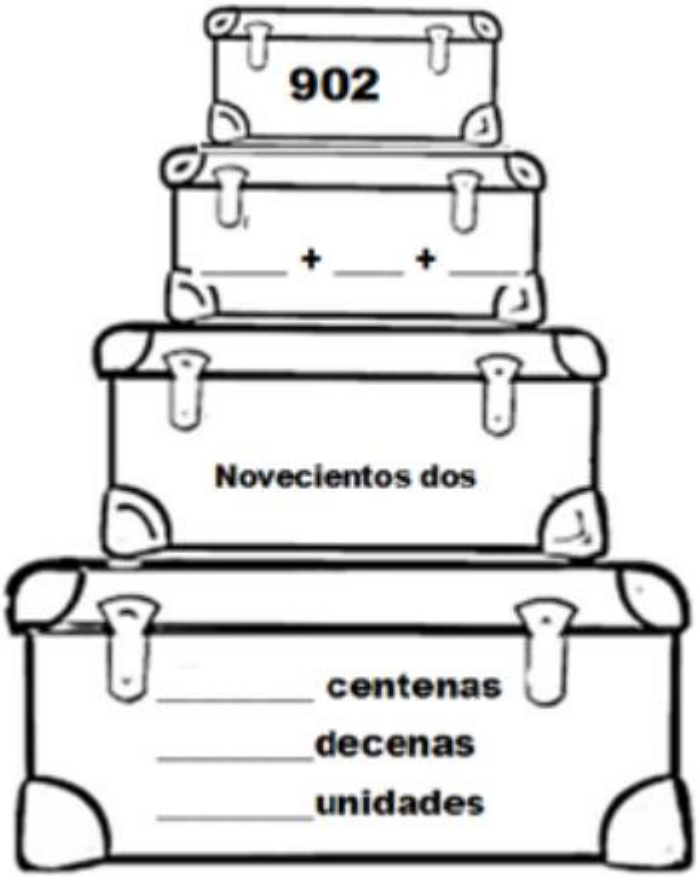
902
____ + ____ + ____
Novecientos dos
_____ centenas
_____decenas
_____unidades

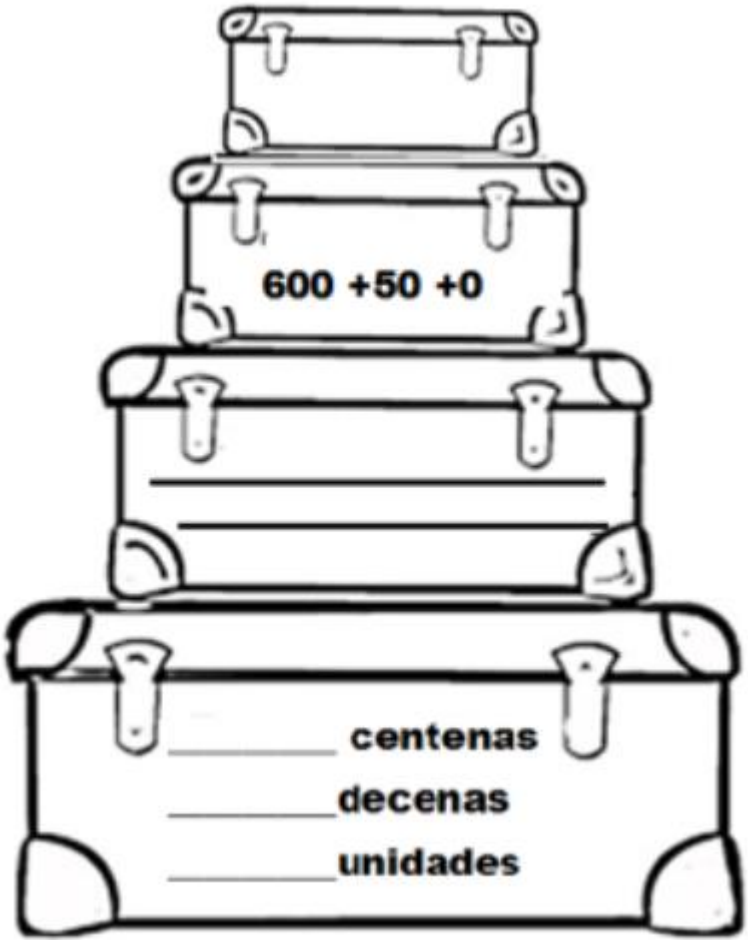
600 +50 +0
_____ centenas
_____decenas
_____unidades

IV.

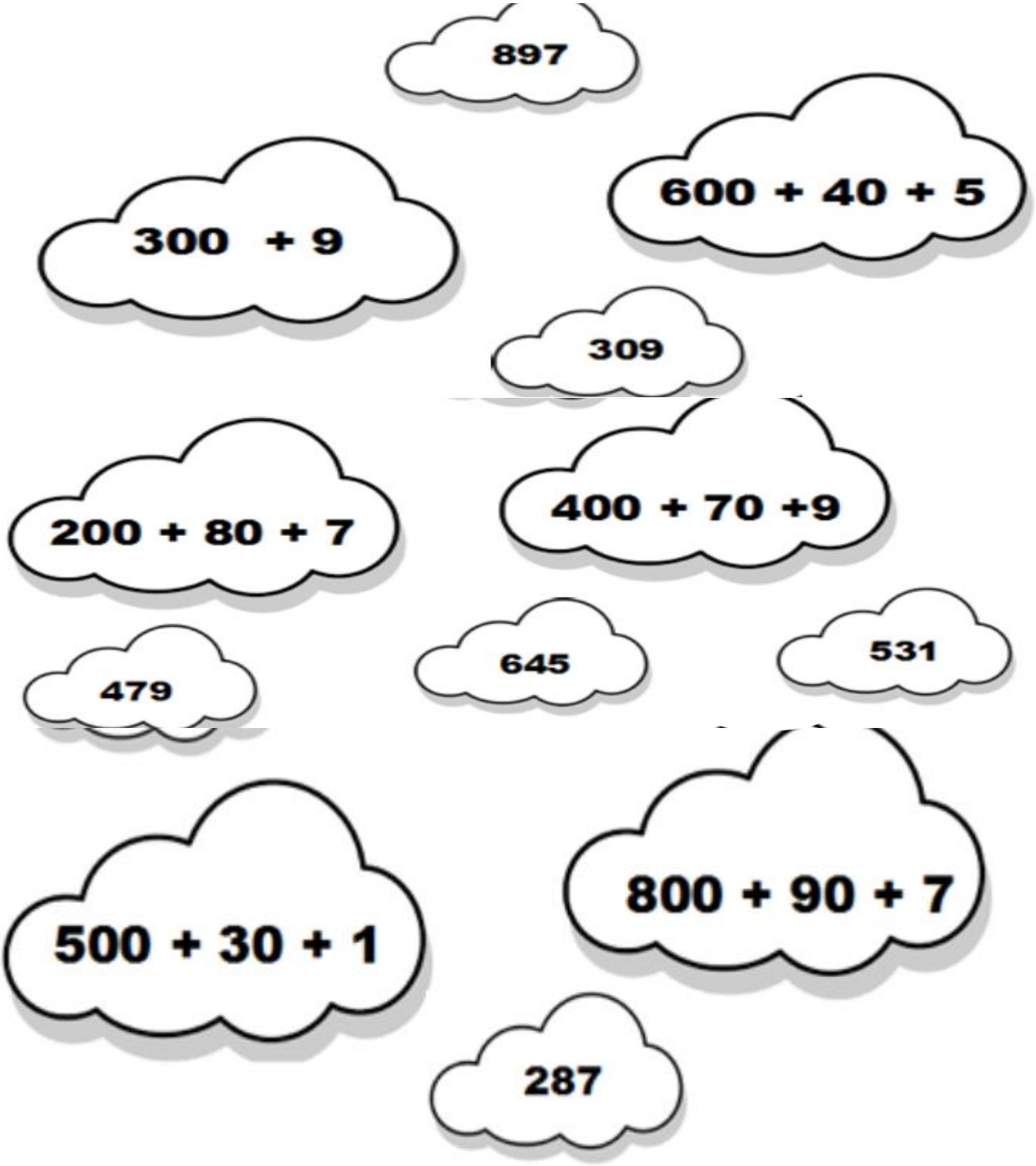

Pinta del mismo color el par de nubes que representan el mismo número.

V.

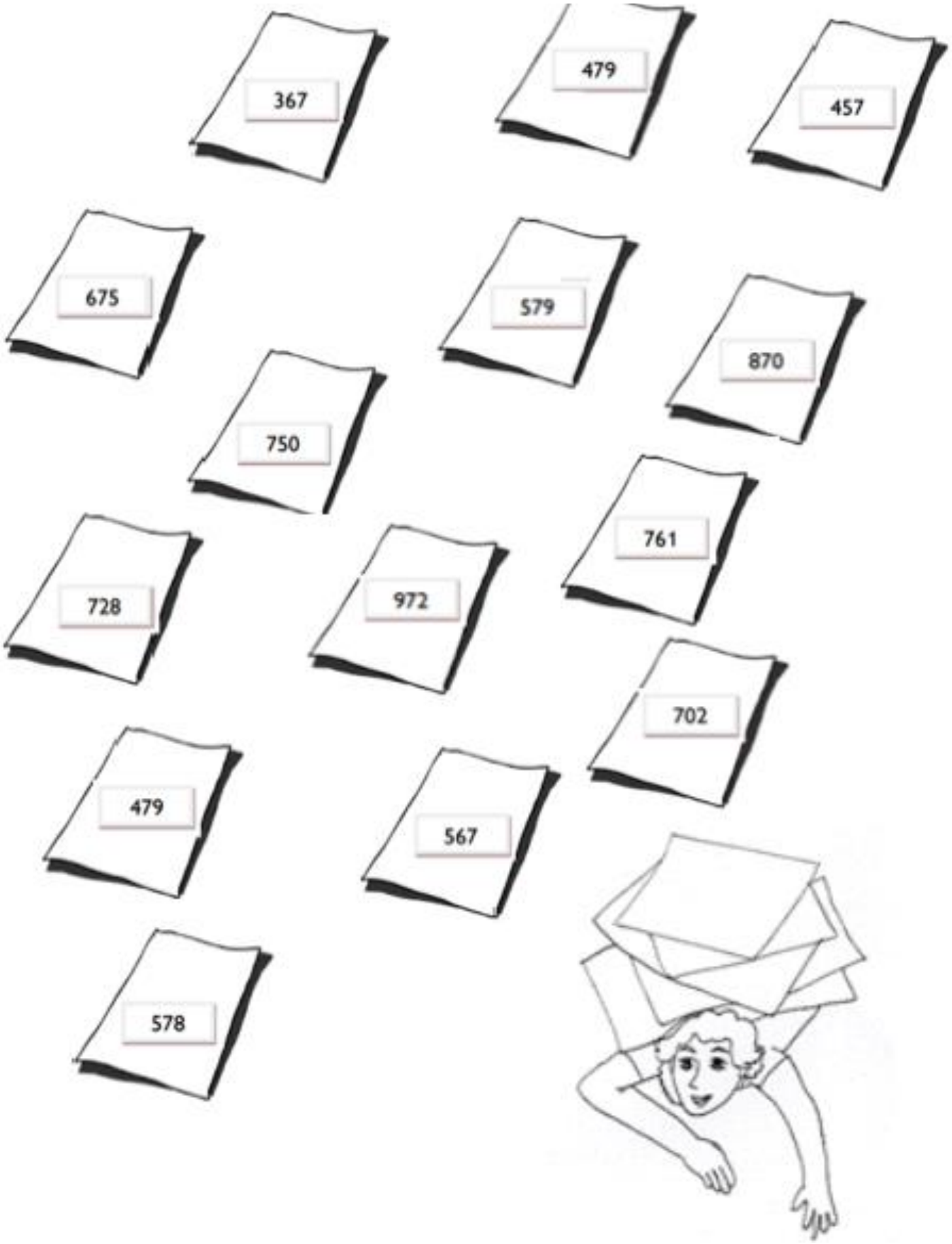

A Tristán se le cayeron las tarjetas de valor posicional, pinta los números que tienen un 7 en el lugar de las decenas.

VI.

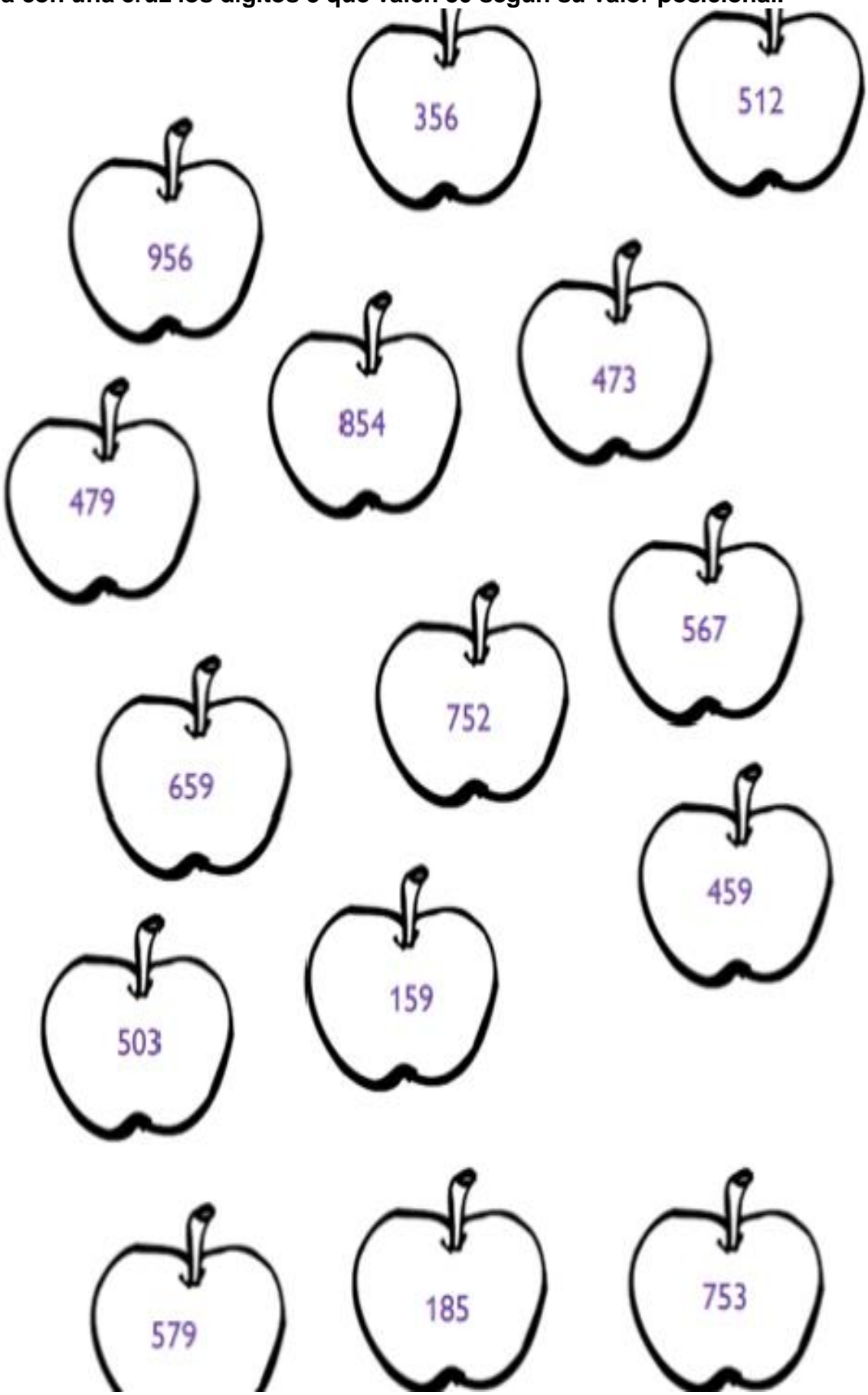

Marca con una cruz los dígitos 5 que valen 50 según su valor posicional.